INVESTICE DO ROZVOJE VZDĚLÁVÁNÍ

Spočítej tělesa

VY_42_ INOVACE_71

VZDĚLÁVACÍ OBLAST: Matematika a její aplikace
VZDĚLÁVACÍ OBOR: Matematika
ROČNÍK: První

Pracovní list z matematiky

1.

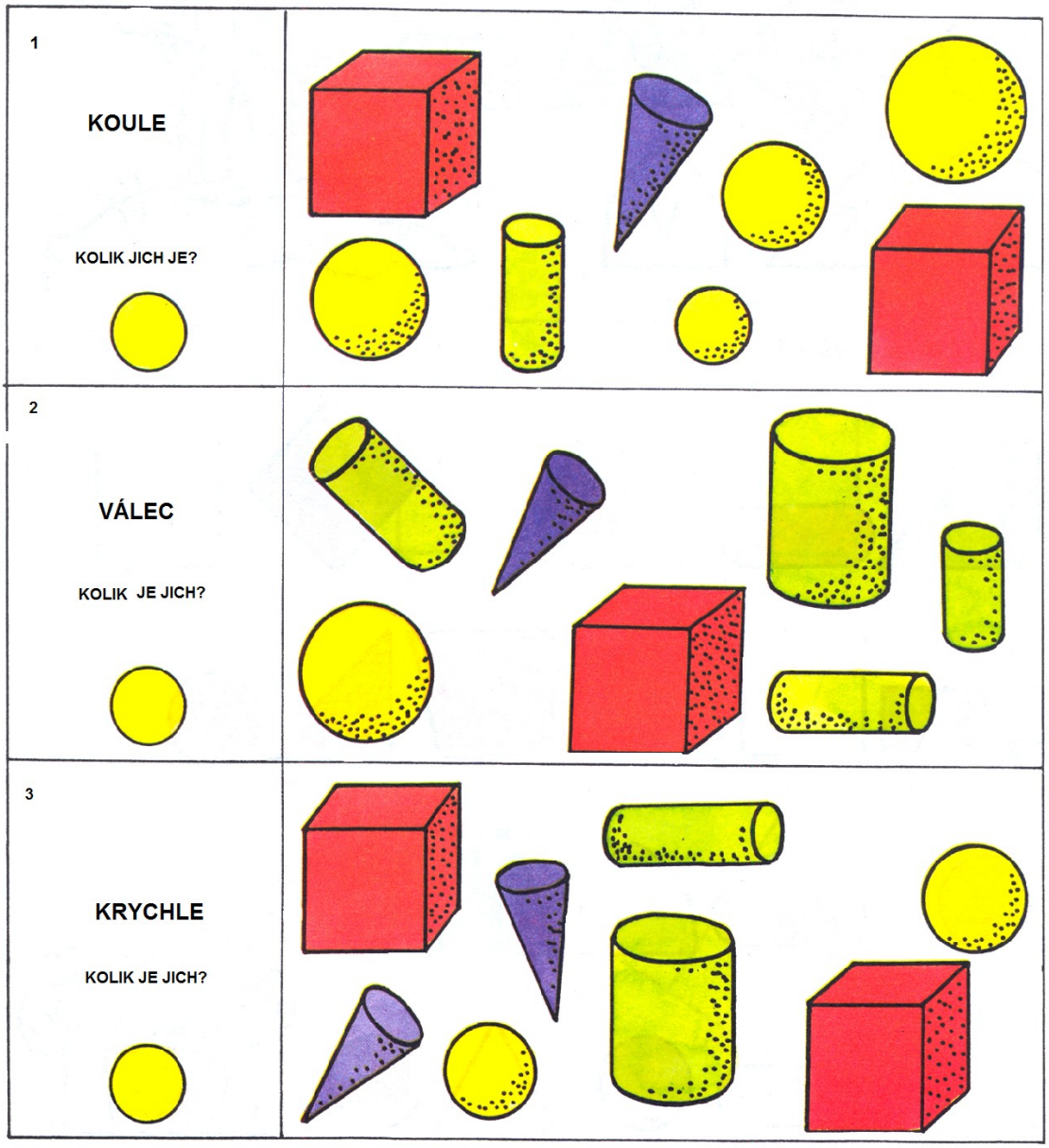

Spočítej tělesa

KOULE _____

VÁLEC _____

KRYCHLE _____

2. **Zapiš do tabulky, kolik je na obrázku různých geometrických tvarů**
3.

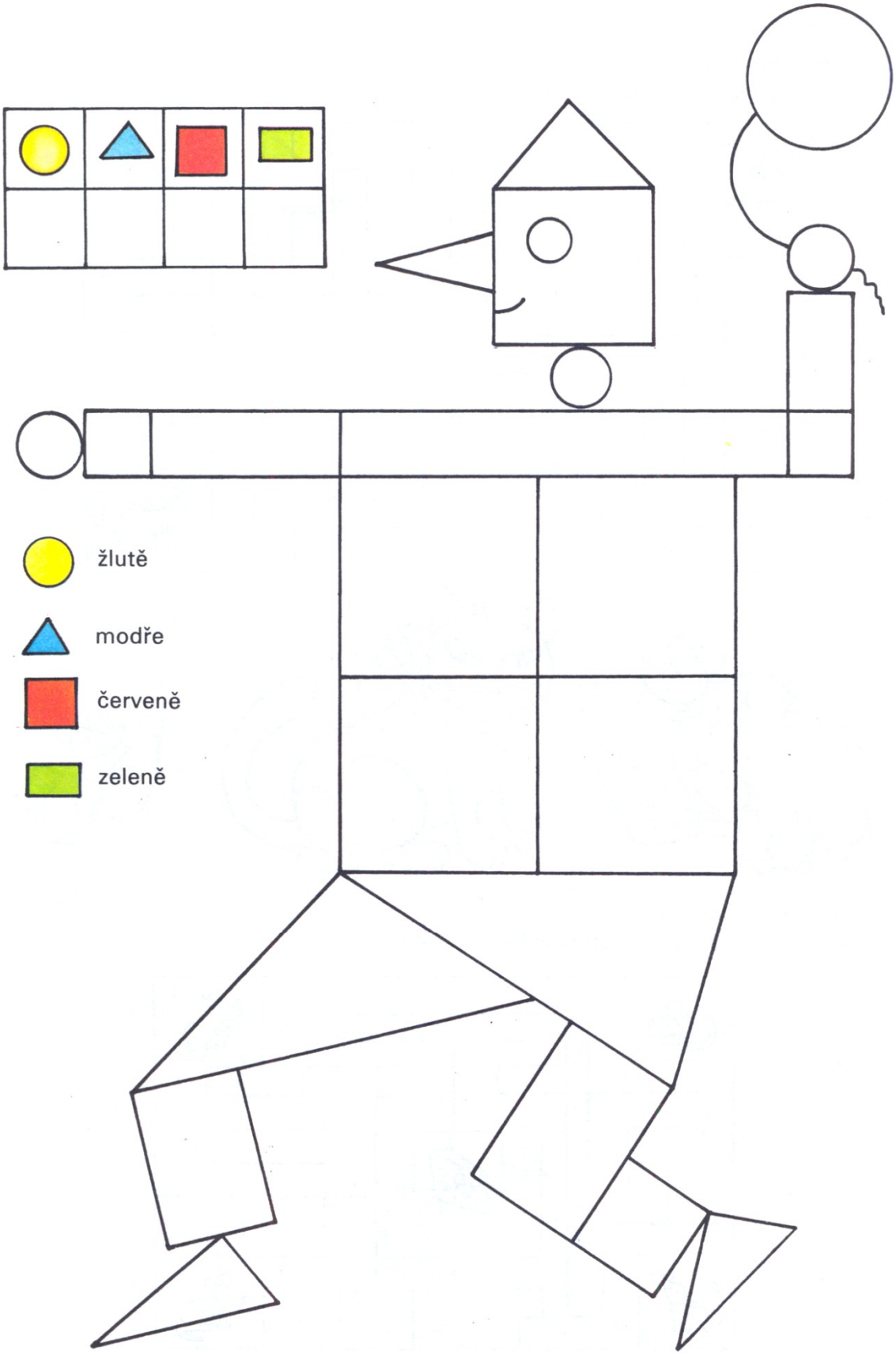

Obrázek vybarvi podle návodu

žlutě
modře
červeně
zeleně

ŘEŠENÍ:

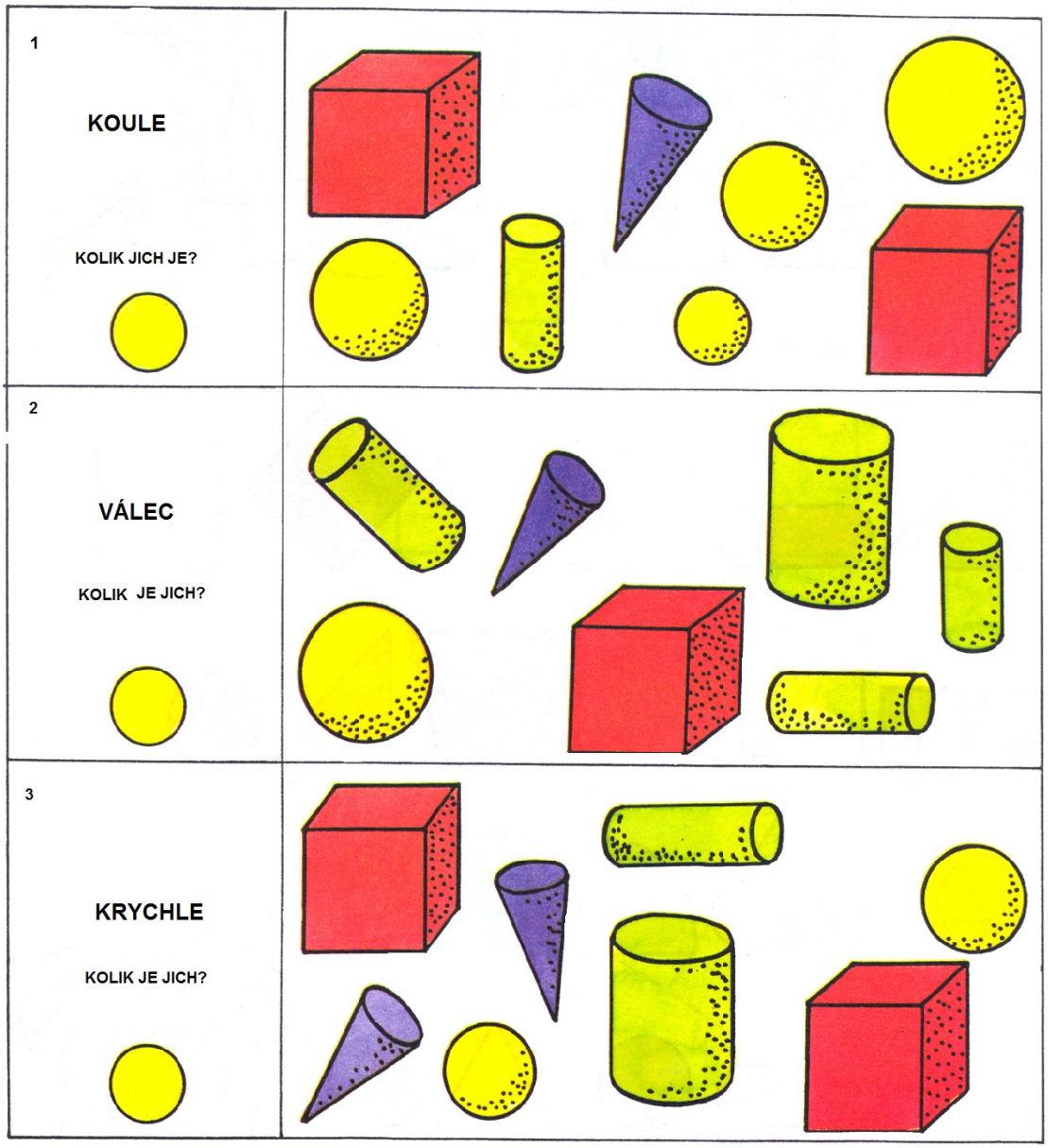

KOULE 4

VÁLEC 4

KRYCHLE 2

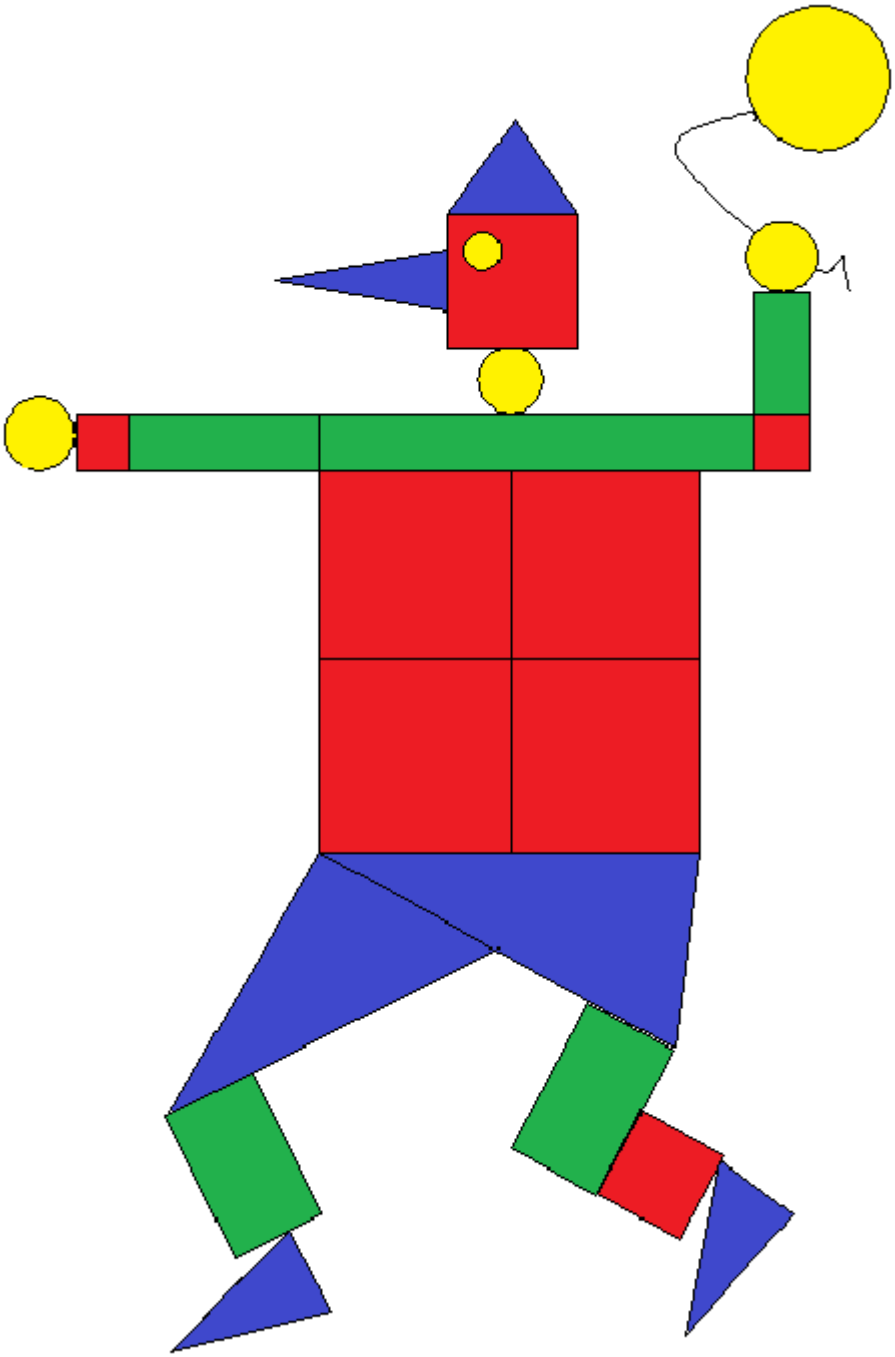

Autor: Věra Ptáčková

Období vytvoření VM: 27.2. 2012

Ročník: 1.

Vzdělávací oblast: Základní vzdělávání, 1.stupeň-1.období

Vzdělávací obor: Geometrie v rovině a prostoru

Téma: Geometrické tvary a tělesa

Klíčová slova: čtverec, kruh, obdélník, trojúhelník, koule, válec, krychle, kvádr

Anotace: Žáci pojmenovávají geometrické tvary a tělesa ,vybarvují podle návodu, vyhledávají stejné tvary i tělesa a zapisují počet do tabulky.